Name: _____

Location	What part of the territory is it in?	Using the legend, describe what the land will be like in this location:
	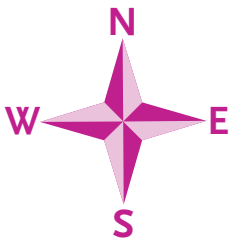	

Location	What part of the territory is it in?	Using the legend, describe what the land will be like in this location:
	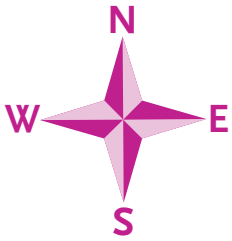	

Location	What part of the territory is it in?	Using the legend, describe what the land will be like in this location:
	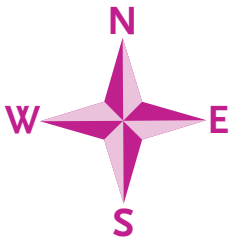	

Location	What part of the territory is it in?	Using the legend, describe what the land will be like in this location:
	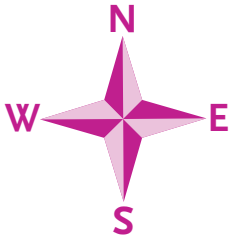	

Expected Weather:

Equipment needed:

>

>

>

>

Distance from Location 1 to Location 2: _____

Distance from Location 2 to Location 3: _____

Distance from Location 3 to Location 4: _____

Distance from Location 4 to Location 1: _____

Total distance: _____

Nom : _____

Lieu :	Dans quelle partie du territoire ce lieu se trouve-t-il?	À l'aide de la légende, décrivez à quoi ressemblera le terrain dans ce lieu :
	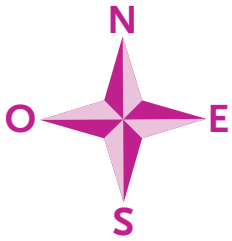	

Lieu :	Dans quelle partie du territoire ce lieu se trouve-t-il?	À l'aide de la légende, décrivez à quoi ressemblera le terrain dans ce lieu :
	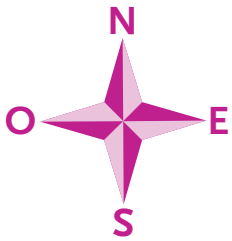	

Lieu :	Dans quelle partie du territoire ce lieu se trouve-t-il?	À l'aide de la légende, décrivez à quoi ressemblera le terrain dans ce lieu :
	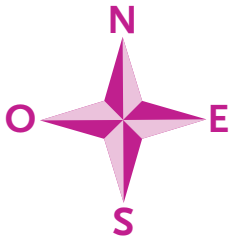	

Lieu :	Dans quelle partie du territoire ce lieu se trouve-t-il?	À l'aide de la légende, décrivez à quoi ressemblera le terrain dans ce lieu :
	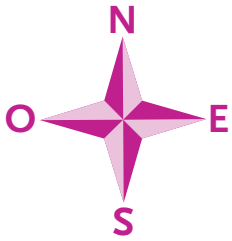	

Prévisions météorologiques :

Matériel requis :

>

>

>

>

Distance entre le lieu 1 et le lieu 2 : _____

Distance entre le lieu 2 et le lieu 3 : _____

Distance entre le lieu 3 et le lieu 4 : _____

Distance entre le lieu 4 et le lieu 1 : _____

Distance totale : _____